INVESTICE DO ROZVOJE VZDĚLÁVÁNÍ

Ukázky prací žáků O1

V tomto dokumentu vidíte řešení tak, jak je vytvořili někteří žáci třídy O1 v hodinách informatiky.

K dokumentu je připojen souhlas se zveřejněním těchto výstupů.

Můj test inteligence

Eliška Arltová

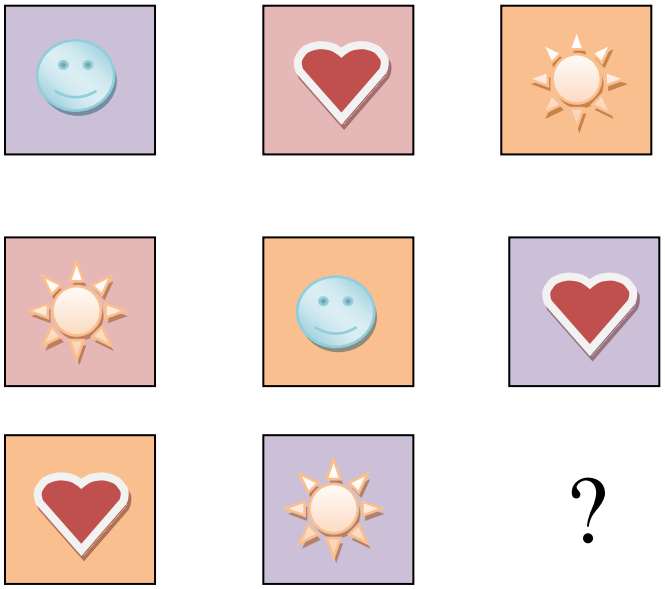

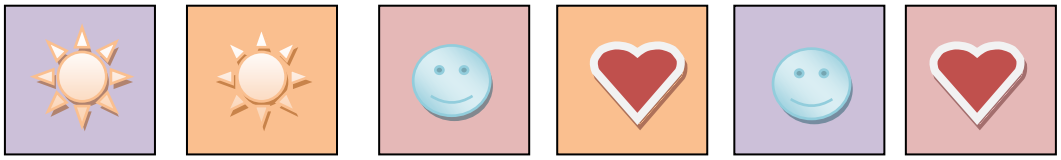

Který obrazec patří na místo s otazníkem?

TEST INTELIGENCE

Který obrazec bude místo X ?

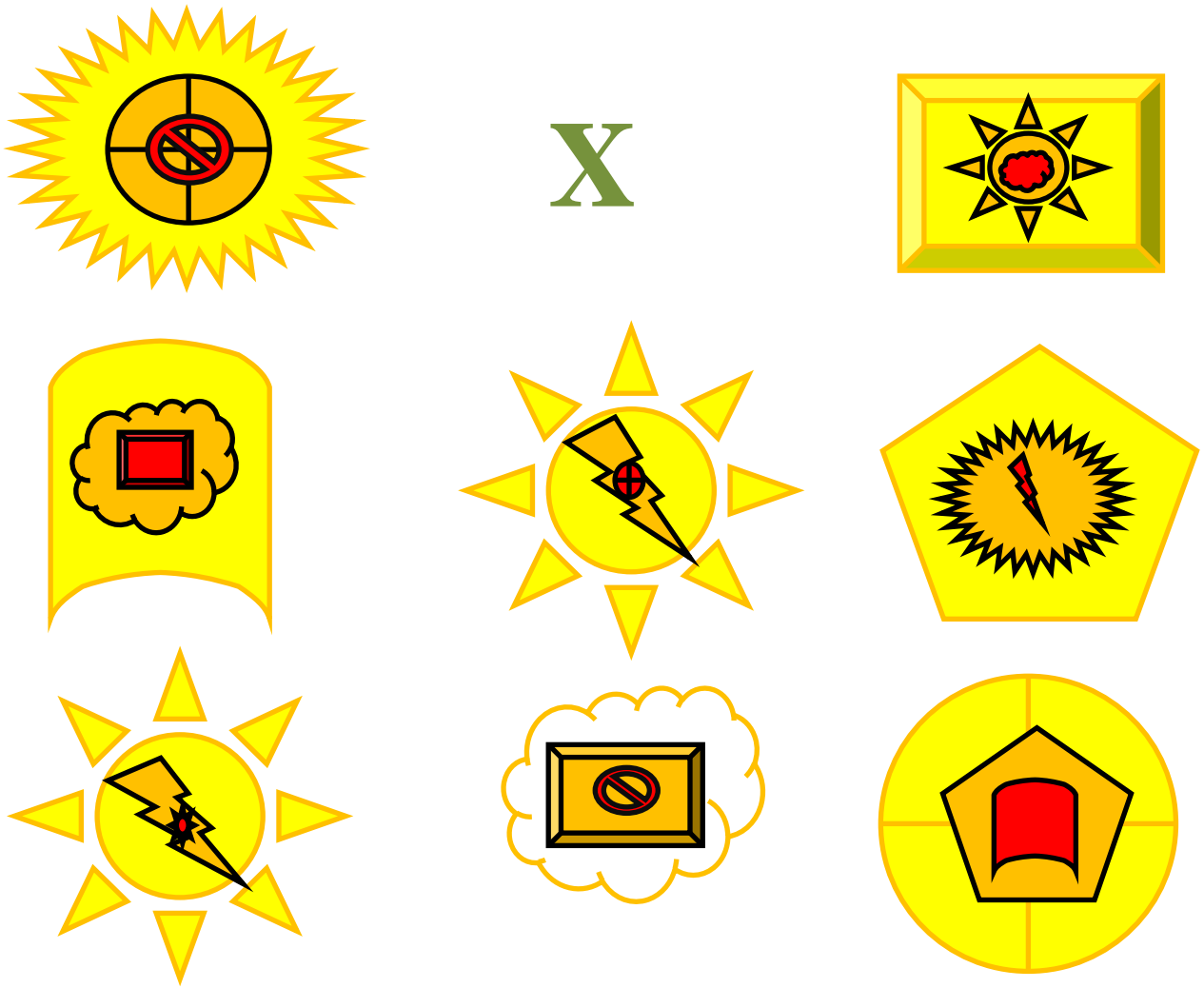

Možnosti:

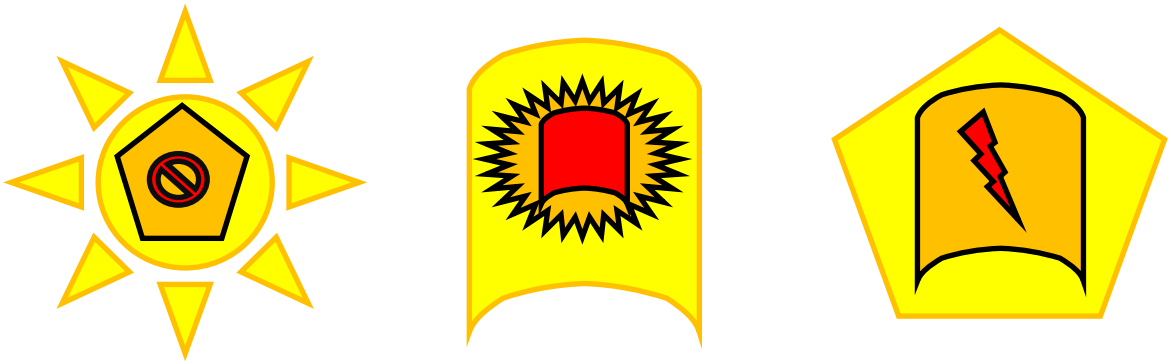

Vytvořil: Matouš Heráň

Test inteligence-Barbora Kašparová

Na místo otazníku doplň správný objekt

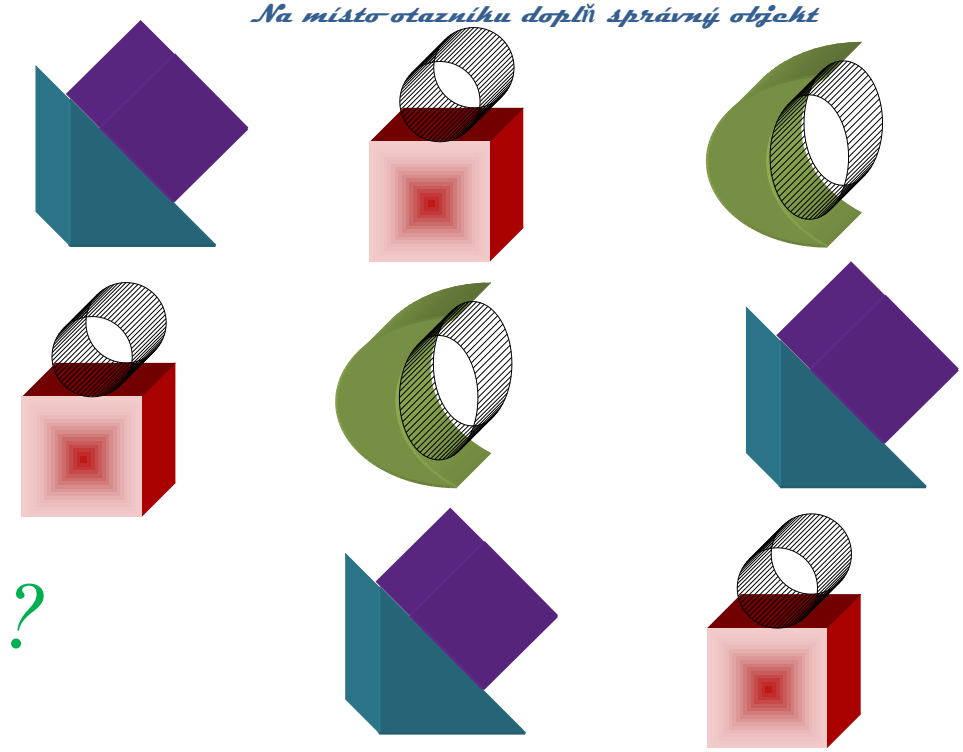

Možnosti:

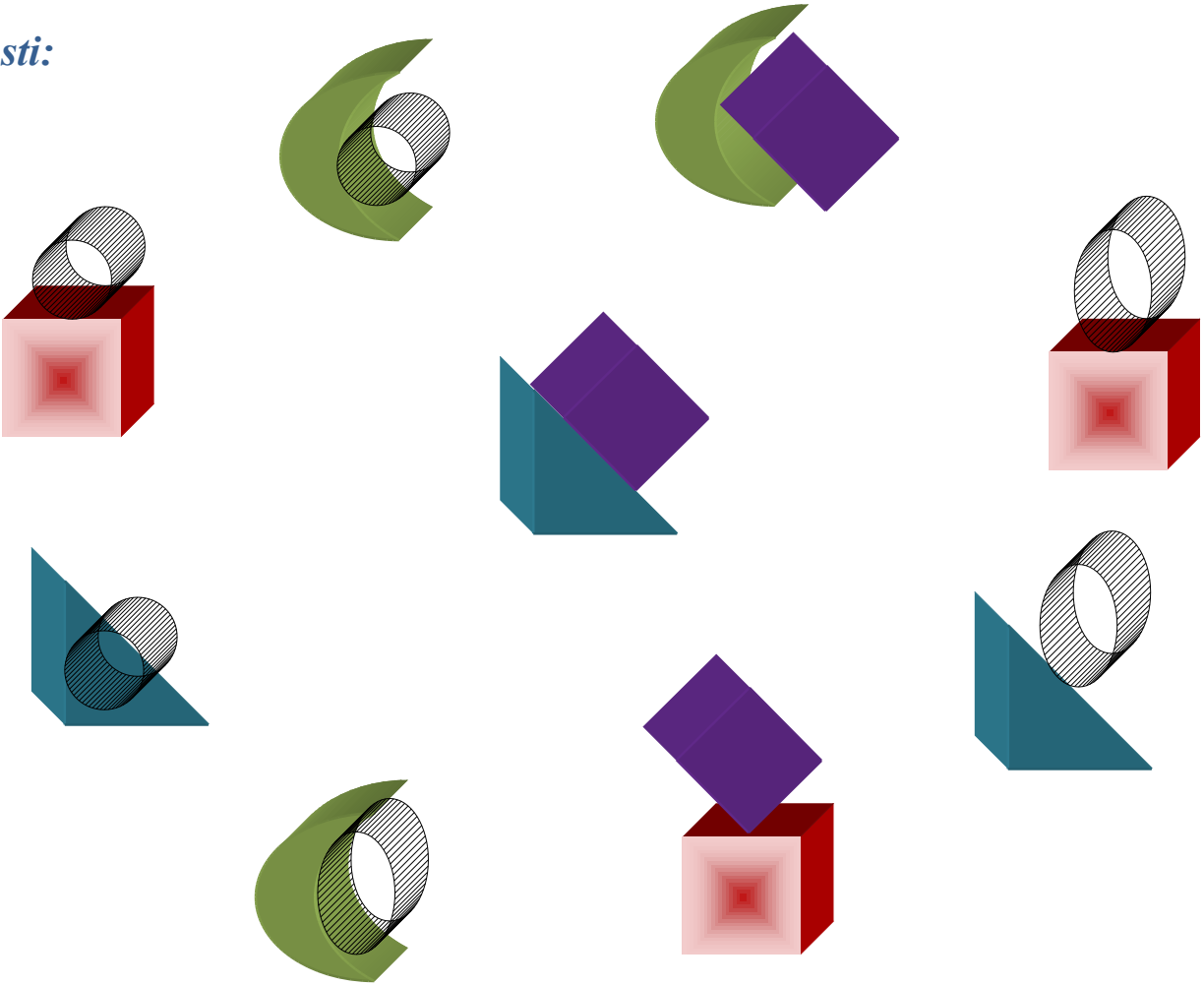

Sojková Eliška

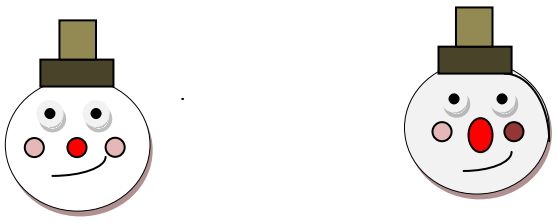

Kolik je zde rozdílů?

A: 2 **B: 1** **C: 3** **D: ani jeden**

Autor: Růžička Jan

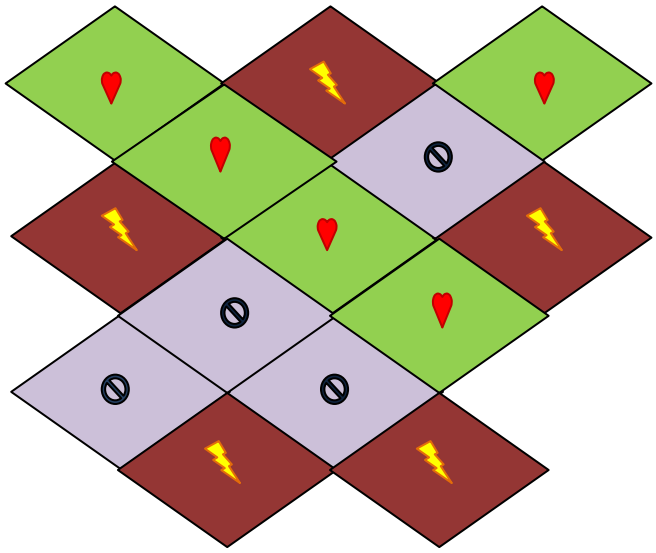

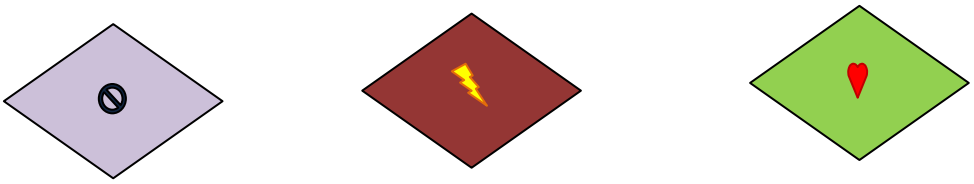

Zde je 5 sloupečků kosočtverců. V každém sloupci jsou 3 kosočtverce, ale v posledním sloupci jeden chybí. Jaký?