INVESTICE DO ROZVOJE VZDĚLÁVÁNÍ

# VY_32_INOVACE_143_Geometrické tvary_ Matematika a její aplikace _Matematika a její aplikace_1. ročník

Autor: Jana Křiváčková, Základní škola Kosmonosy-Horní Stakory 54, okres Mladá Boleslav

Vytvořeno v rámci v projektu „EU peníze školám“

**OP VK oblast podpory 1.4 s názvem Zlepšení podmínek pro vzdělávání na základních školách**

Anotace

Materiál určený pro žáky 1. ročníku základní školy do předmětu Matematika a její aplikace

Porovnávání počtu geometrických tvarů, přiřazování k číslu

Klíčová slova

geometrické tvary, čtverec, kruh, obdélník, trojúhelník, více, méně

# Spoj počet geometrických tvarů s číslem

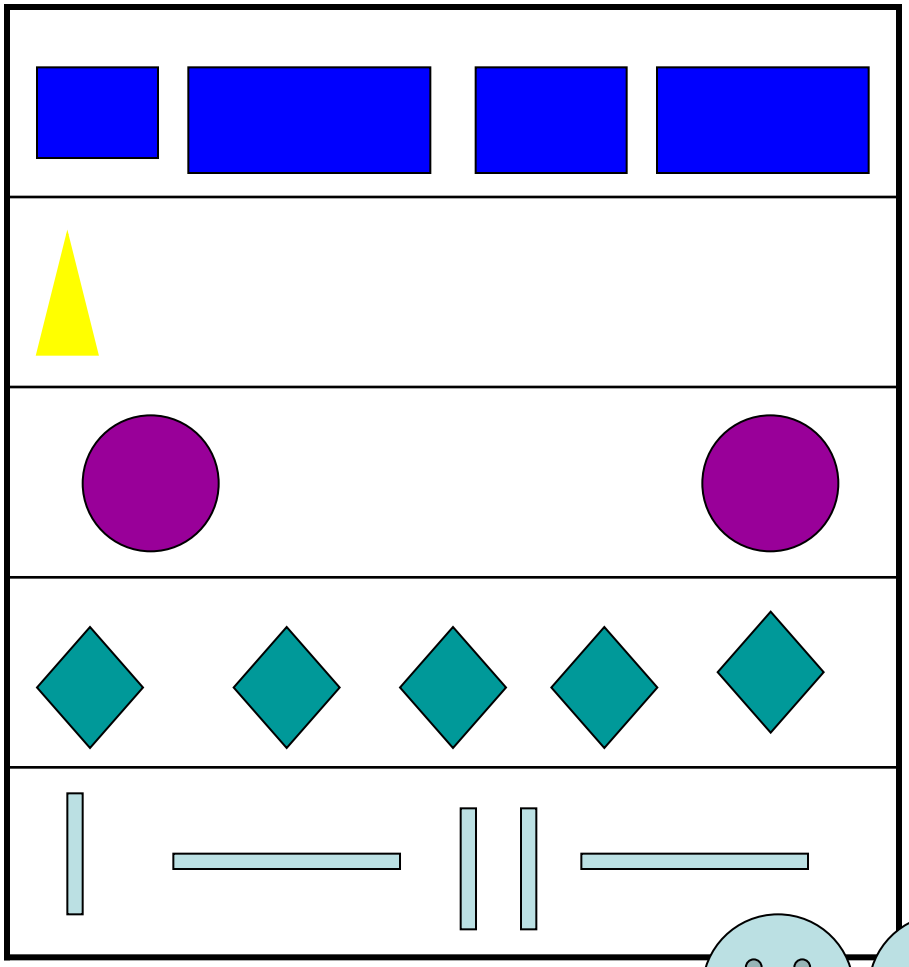

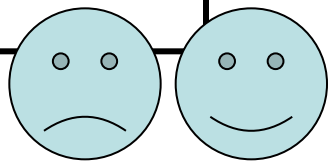

| |
|---|
| 5 |
| 3 |
| 1 |
| 4 |
| 2 |

# Zakroužkuj číslo, které vyjadřuje počet geometrických tvarů, porovnej

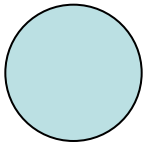

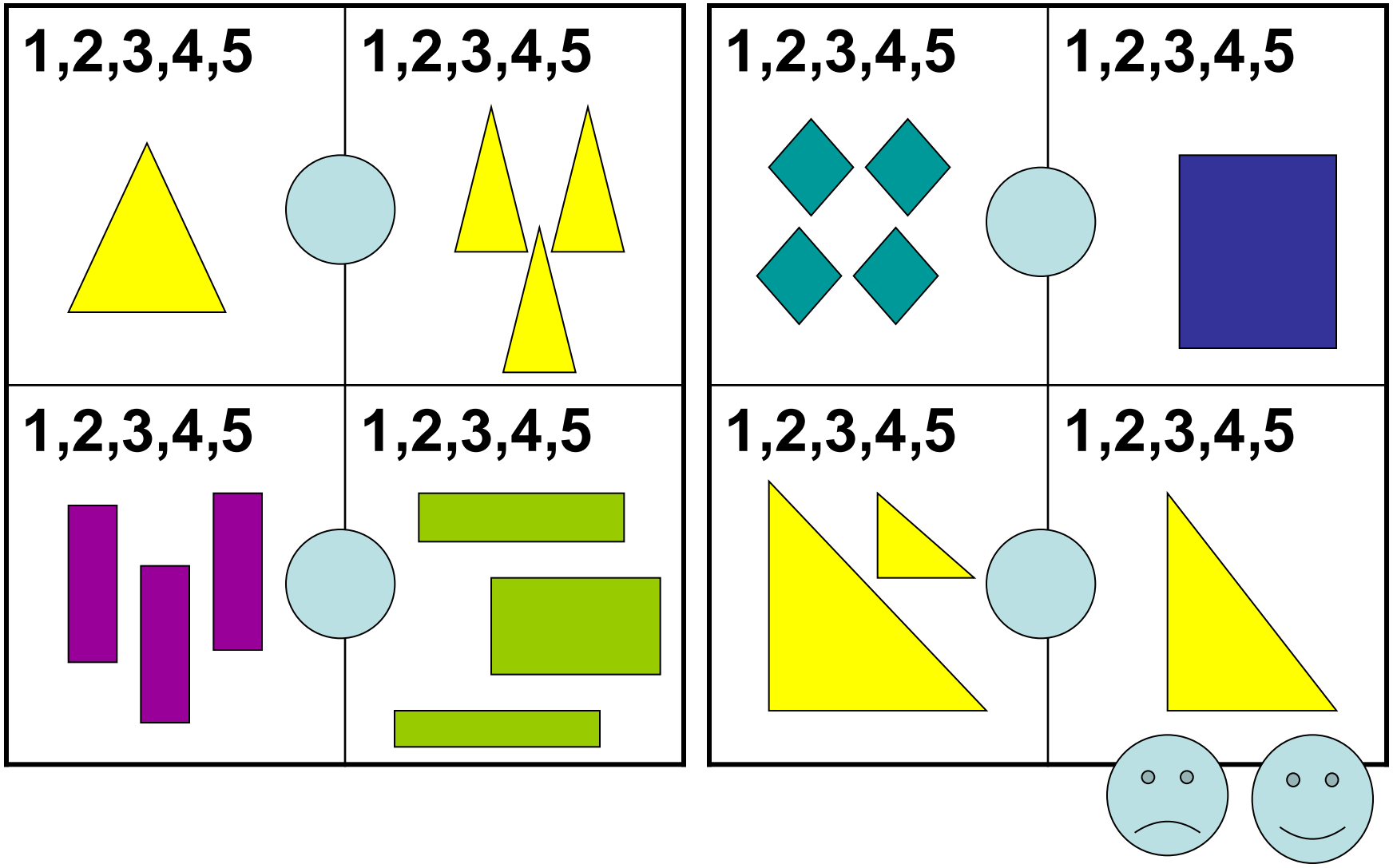

# Domaluj vyznačený počet geometrických obrazců, vybarvi – zvol si barvy

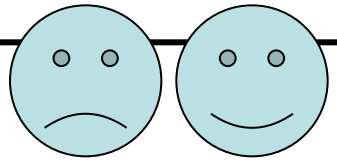

| | | | |
|---|---|---|---|
| 1,2,**3**,4,5 | 1,**2**,3,4,5 | 1,2,3,**4**,5 | **1**,2,3,4,5 |
| 1,2,3,4,**5** | 1,2,3,**4**,5 | 1,**2**,3,4,5 | 1,2,3,4,**5** |

# Nakresli stejný obrázek

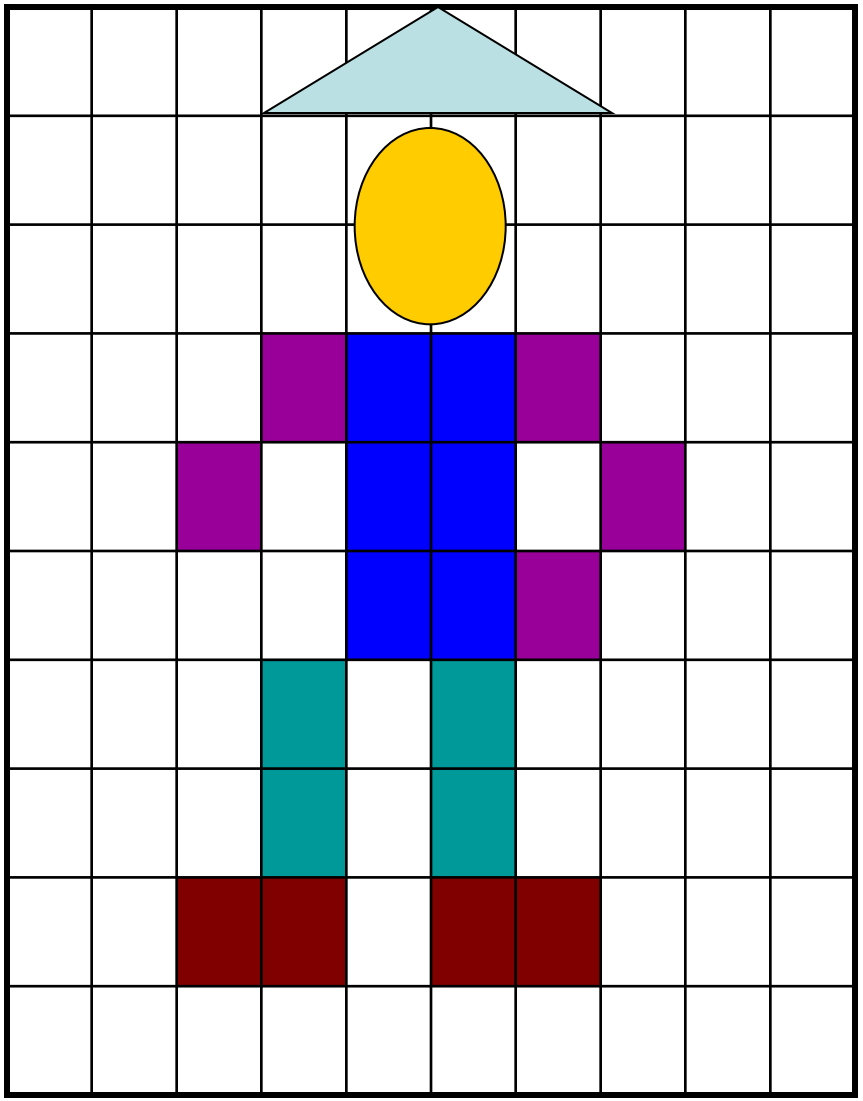

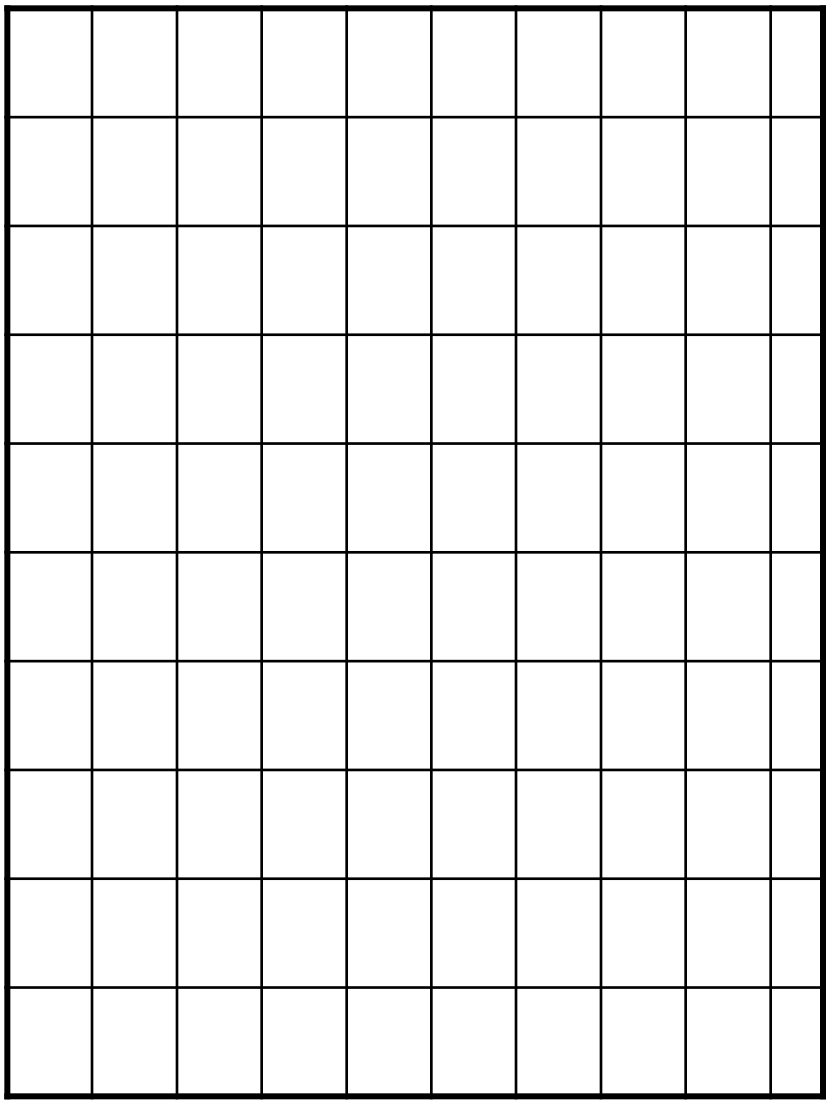

# Nakresli stejný obrázek, vybarvi

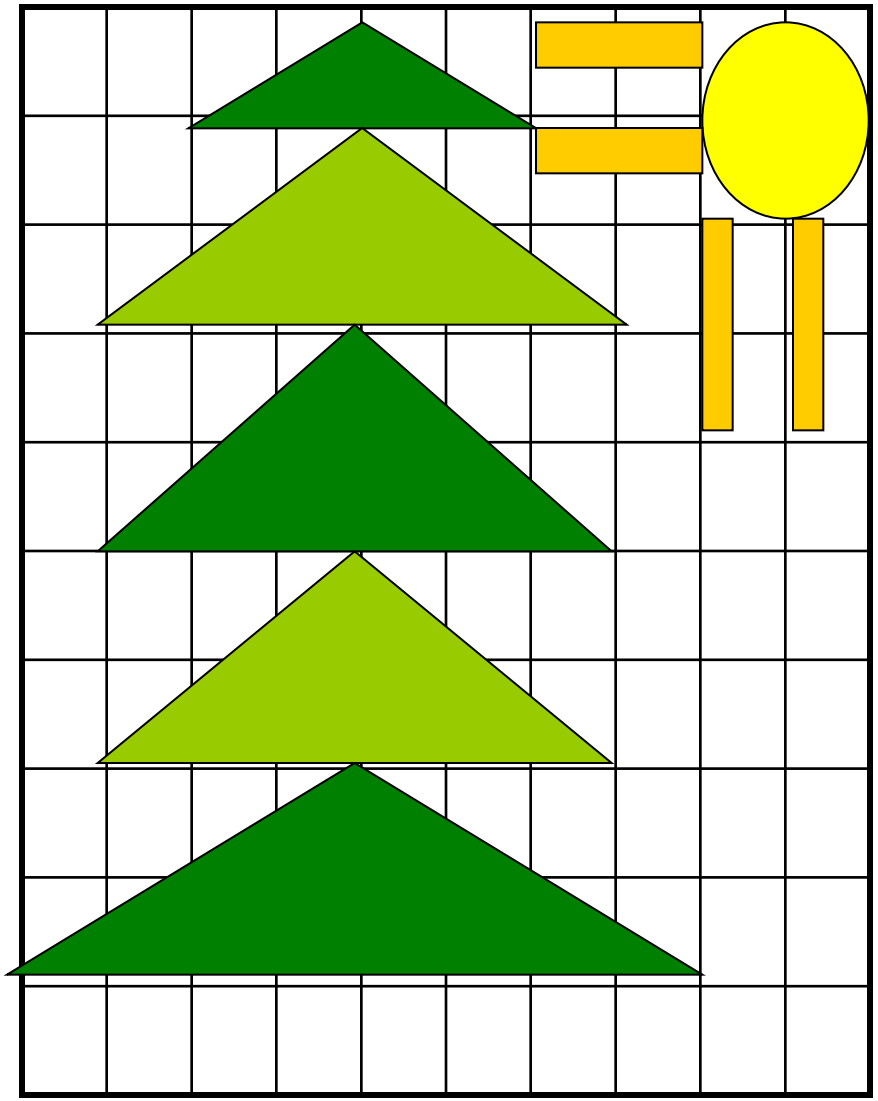

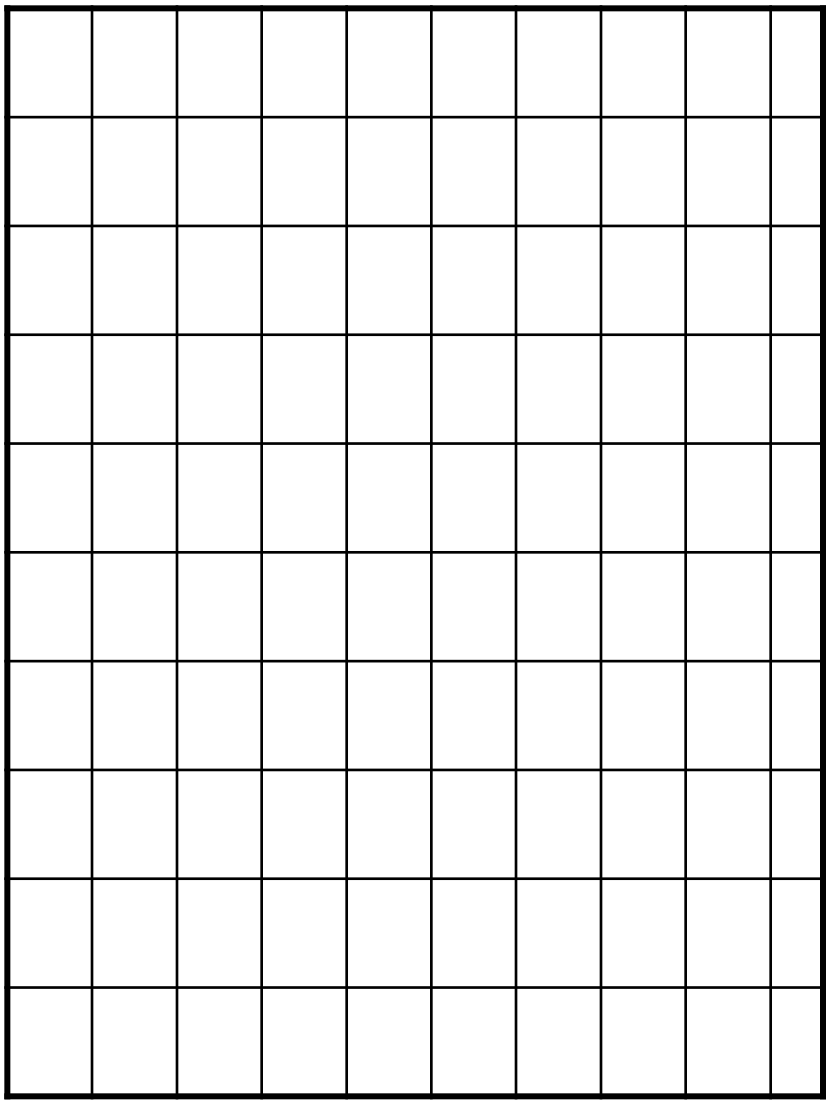

# Použité zdroje
# obrázky Microsoft Office

MOLNÁR,J, MIKULENKOVÁ, H: Matematika a její aplikace pro 1. ročník, 1. díl.: Prodos, Olomouc,1. vydání , 64s. ISBN 80-7230-158-6