NOTA E^1

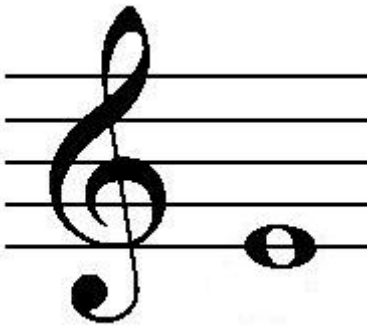

Zapiš notu E^1 podle zadání.

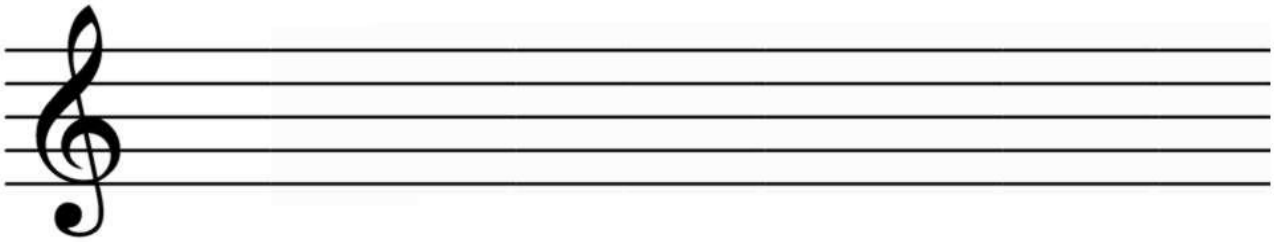

Nota: celá osminová půlová čtvrťová půlová s tečkou

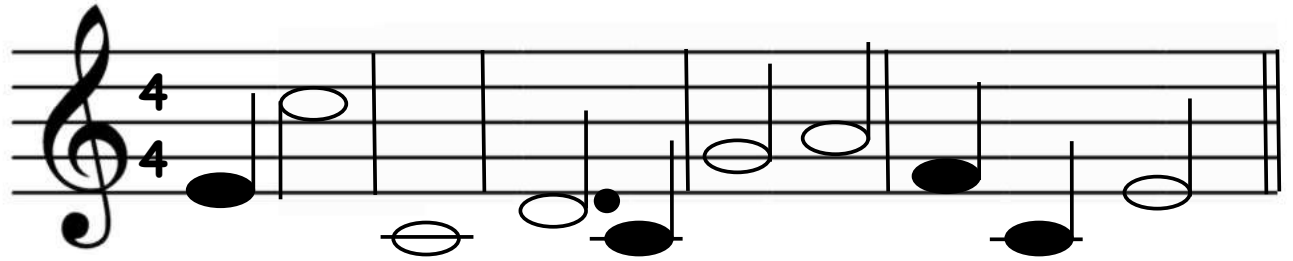

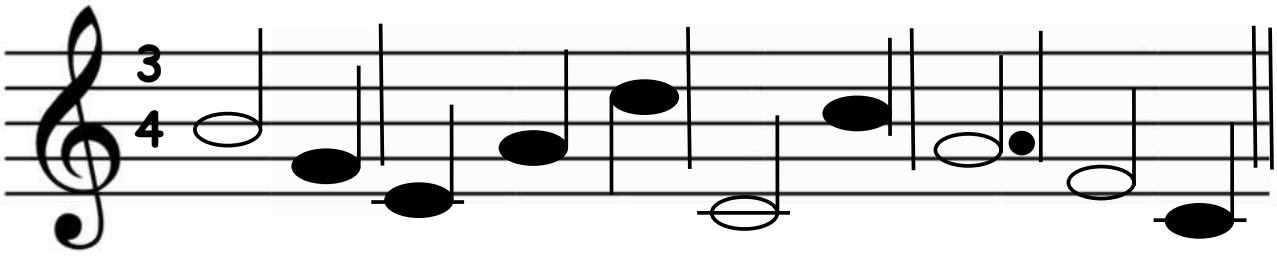

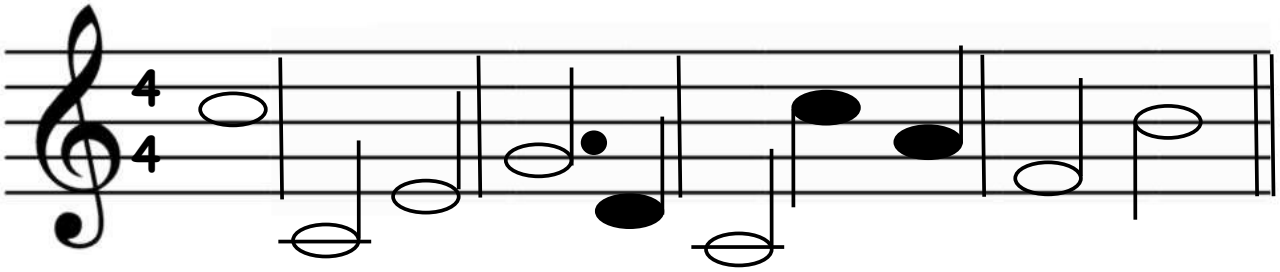

Najdi a zakroužkuj notu E1.

evropský sociální fond v ČR
EVROPSKÁ UNIE
MINISTERSTVO ŠKOLSTVÍ, MLÁDEŽE A TĚLOVÝCHOVY
OP Vzdělávání pro konkurenceschopnost
INVESTICE DO ROZVOJE VZDĚLÁVÁNÍ