NOTA H^1

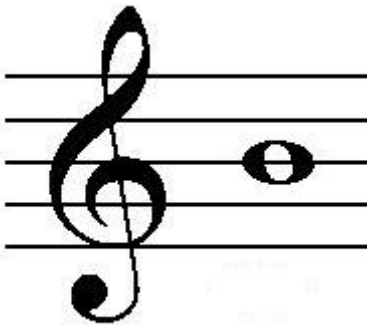

Zapiš notu H^1 podle zadání.

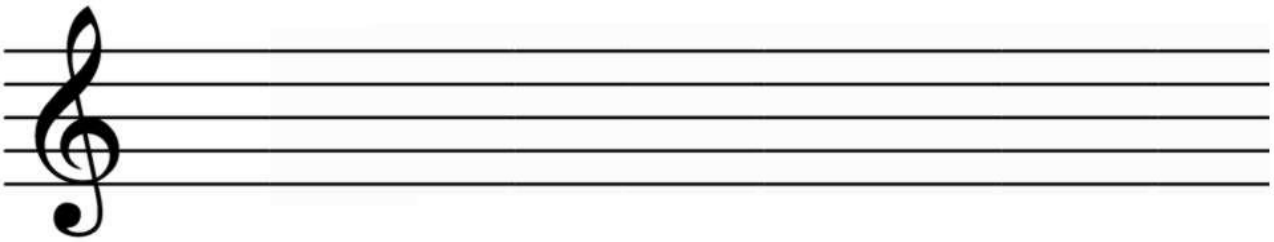

Nota: celá osminová půlová čtvrťová půlová s tečkou

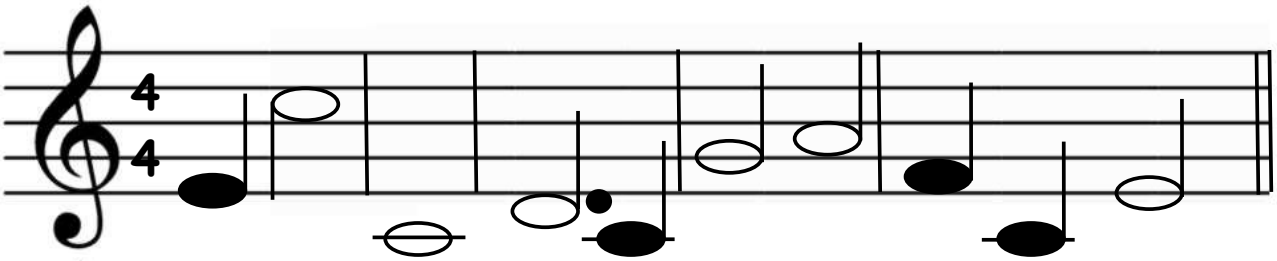

Najdi a zakroužkuj notu H^1.

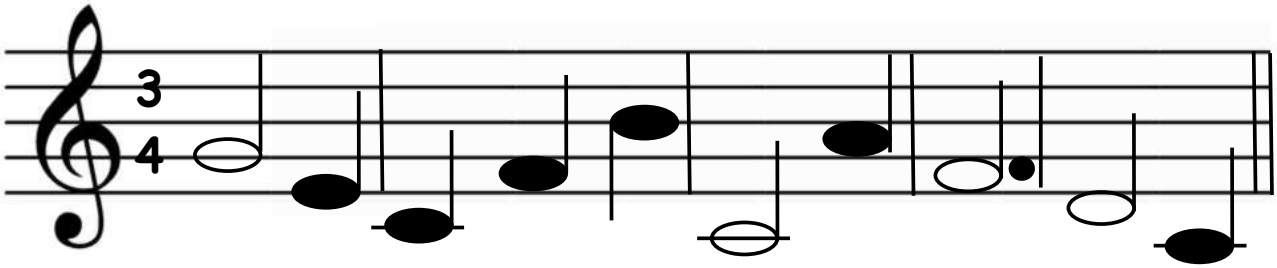

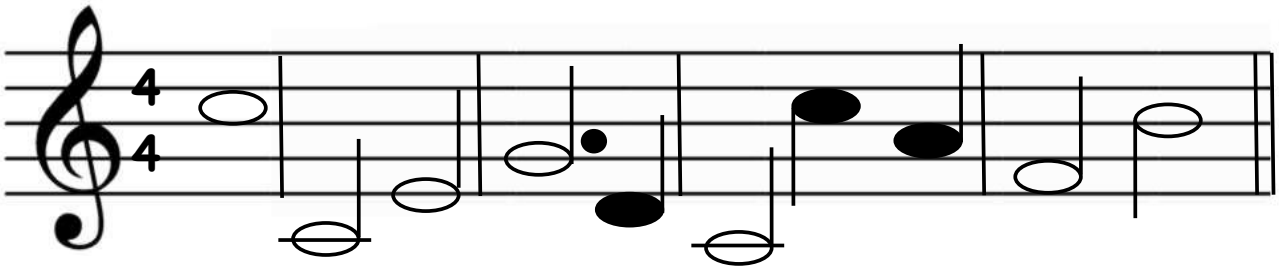

evropský sociální fond v ČR
EVROPSKÁ UNIE
MINISTERSTVO ŠKOLSTVÍ, MLÁDEŽE A TĚLOVÝCHOVY
OP Vzdělávání pro konkurenceschopnost
INVESTICE DO ROZVOJE VZDĚLÁVÁNÍ